Exercice 1 **(séance 1)** Deux enfants ont joué au jeu de cartes. (1, 2, 3) **Écris** le nombre de cubes qu'ils ont obtenus.

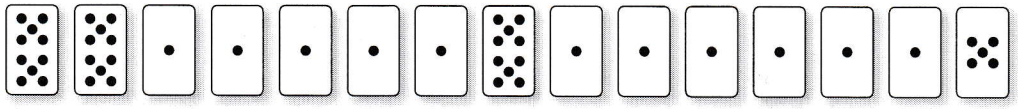

Cas 1

.....

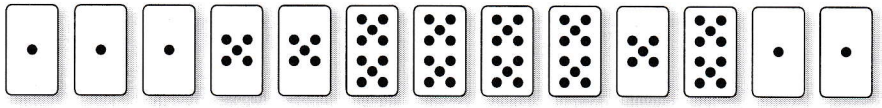

Cas 2

.....

Exercice 2

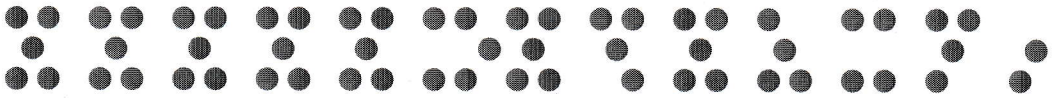

(séance 2) (1, 2, 3) **Écris** sur les pointillés le nombre d'assiettes.

.....

Exercice 3 **(séance 3)** (1, 2, 3) **Écris** sur les pointillés le nombre de crayons ou de cahiers que chacun a.

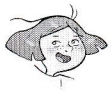

.....

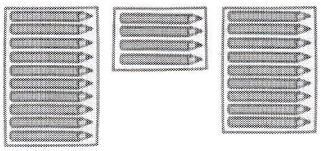

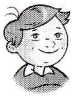

.....

17 cahiers 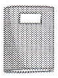

1 paquet de dix cahiers 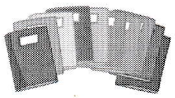

Exercice 4 **(séance 4)** (1, 2, 3) **Écris** sur les pointillés le nombre de crayons ou de cahiers que chacun a.

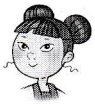

.....

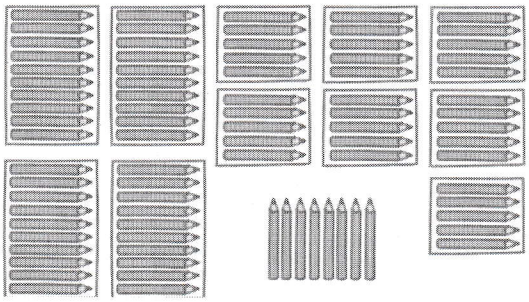

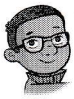

.....

6 paquets de dix cahiers 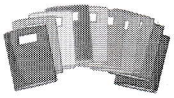

20 cahiers 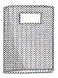