Problèmes de comparaisons

Approcher les quantités et les nombres

COMPÉTENCE
Comparer des quantités.

DATE

1

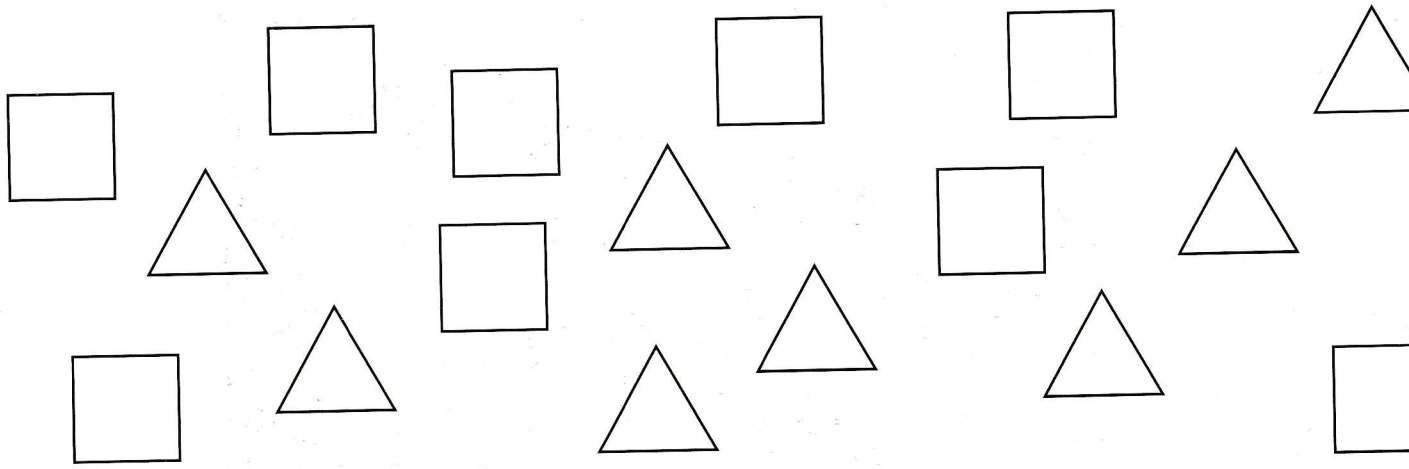

Y a-t-il plus de carrés ou de triangles ? **Colorie** la collection la plus nombreuse.

2

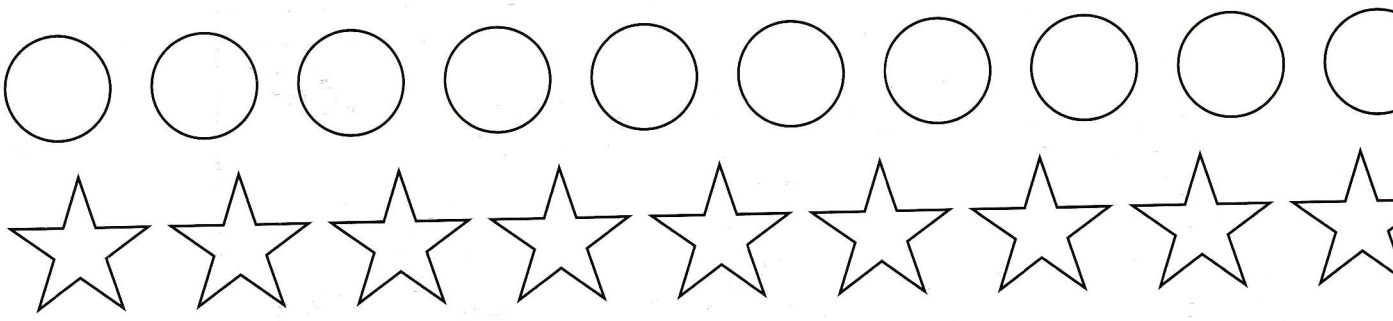

Entoure la collection de formes la plus nombreuse.

3

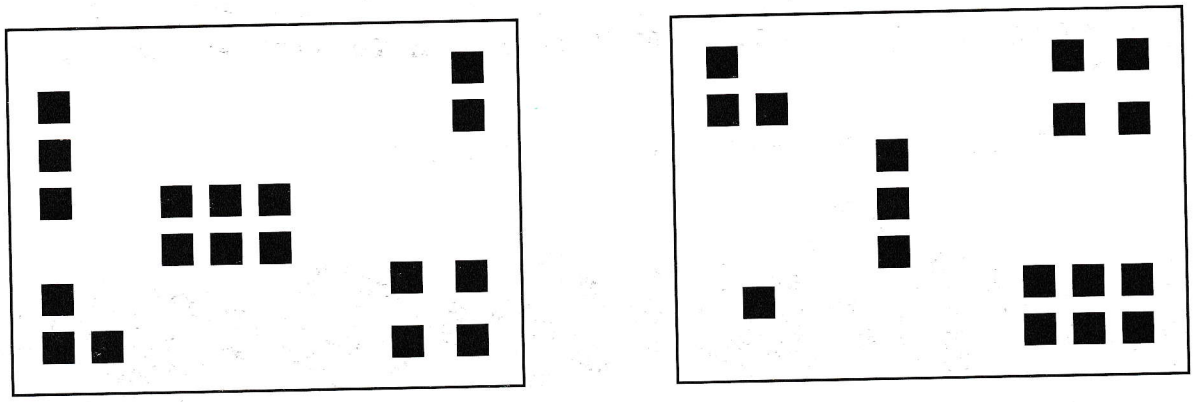

Entoure la boîte qui contient le plus de carrés noirs.

Problèmes de comparaisons

Approcher les quantités et les nombres

COMPÉTENCE
Comparer des quantités.

DATE

1 Entoure l'aquarium qui contient le plus de poissons.

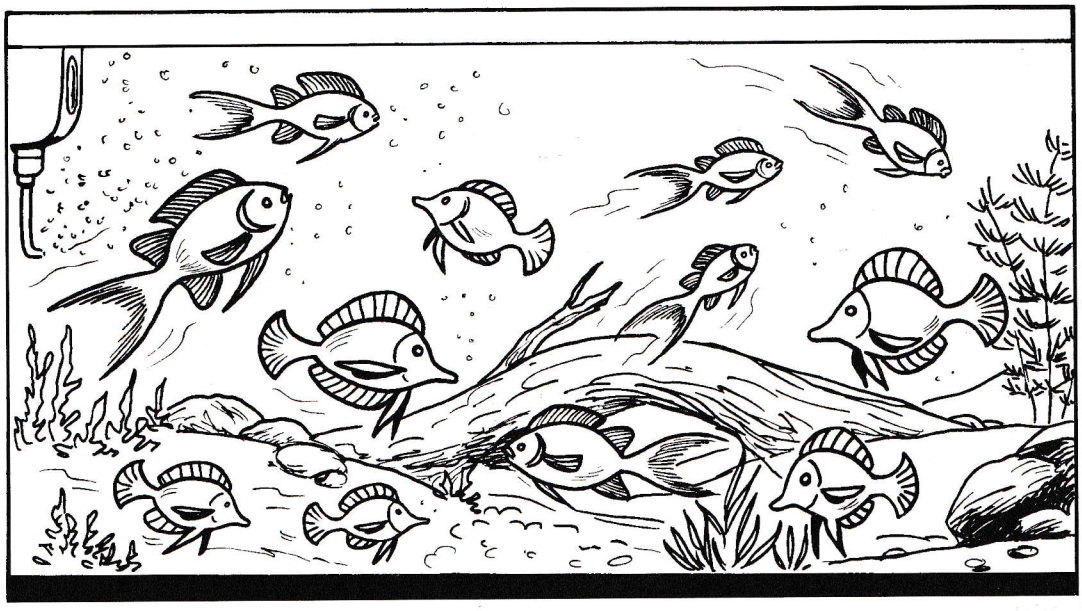

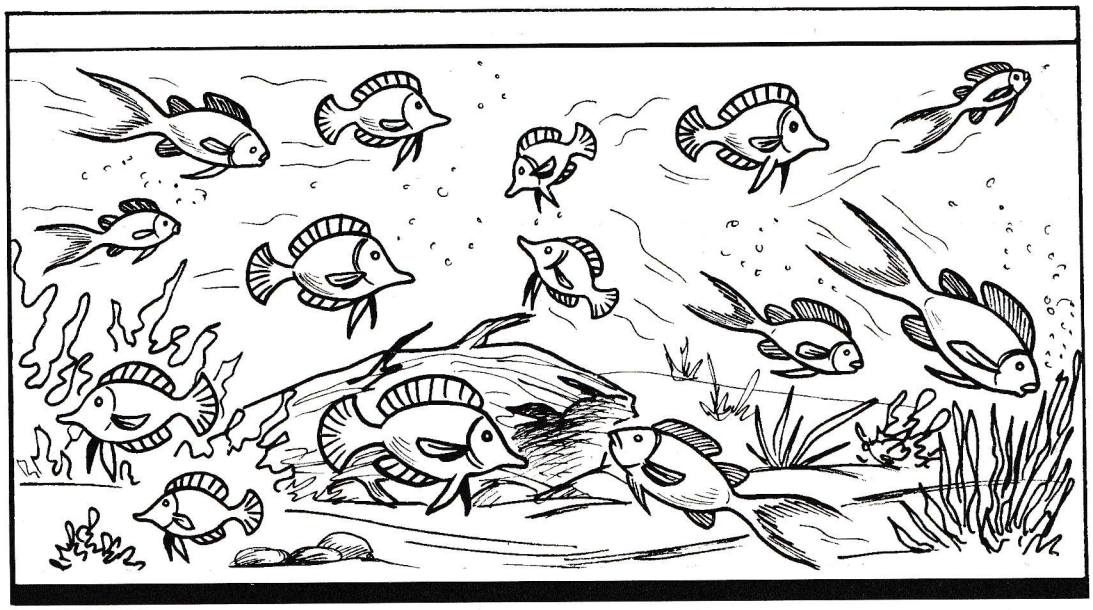

2 Colorie plus de poissons rouges que de poissons jaunes.

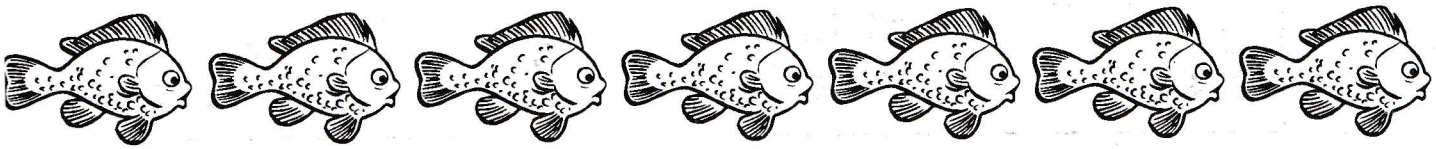